Post 1

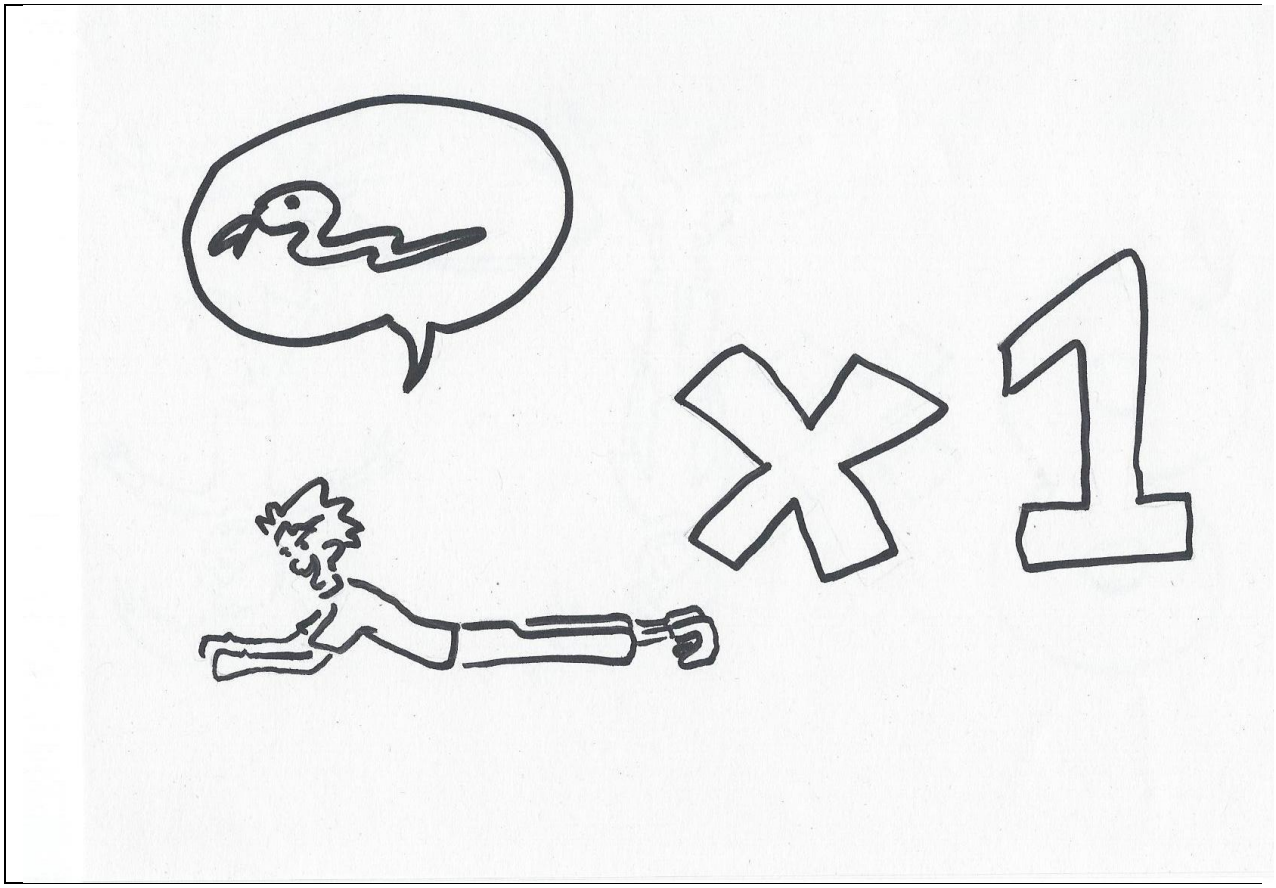

Kryb som en slange **1** gang ud til kasse 1 og hent **2** perler, og kryb tilbage igen.

Tæl: hvor mange perler har I nu i alt (1 x 2= ?)

Post 2

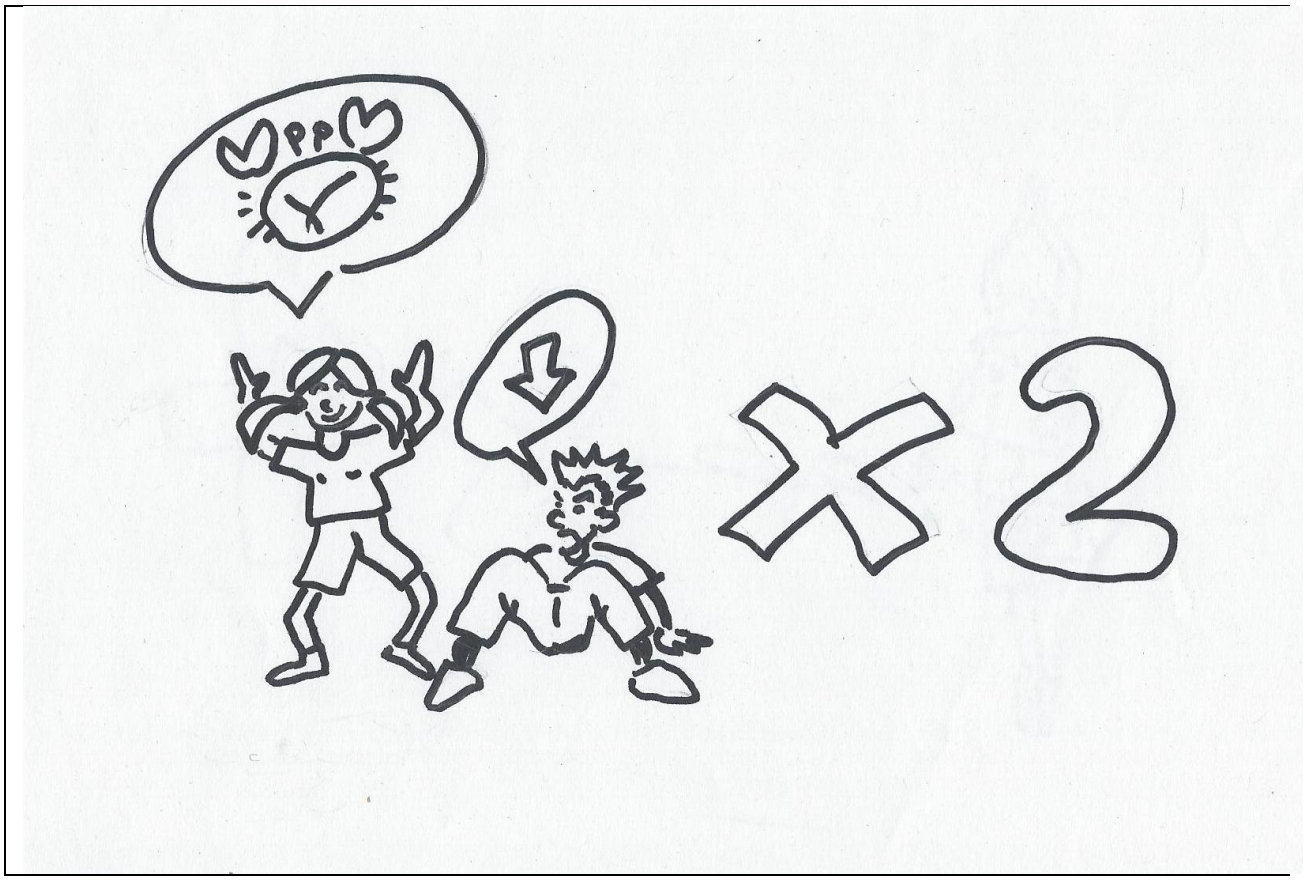

Gå krabbegang **2** gange ud til kasse 2 og hent **2** perler

Tæl: hvor mange perler har I nu i alt (2 x 2= ?)

Post 3

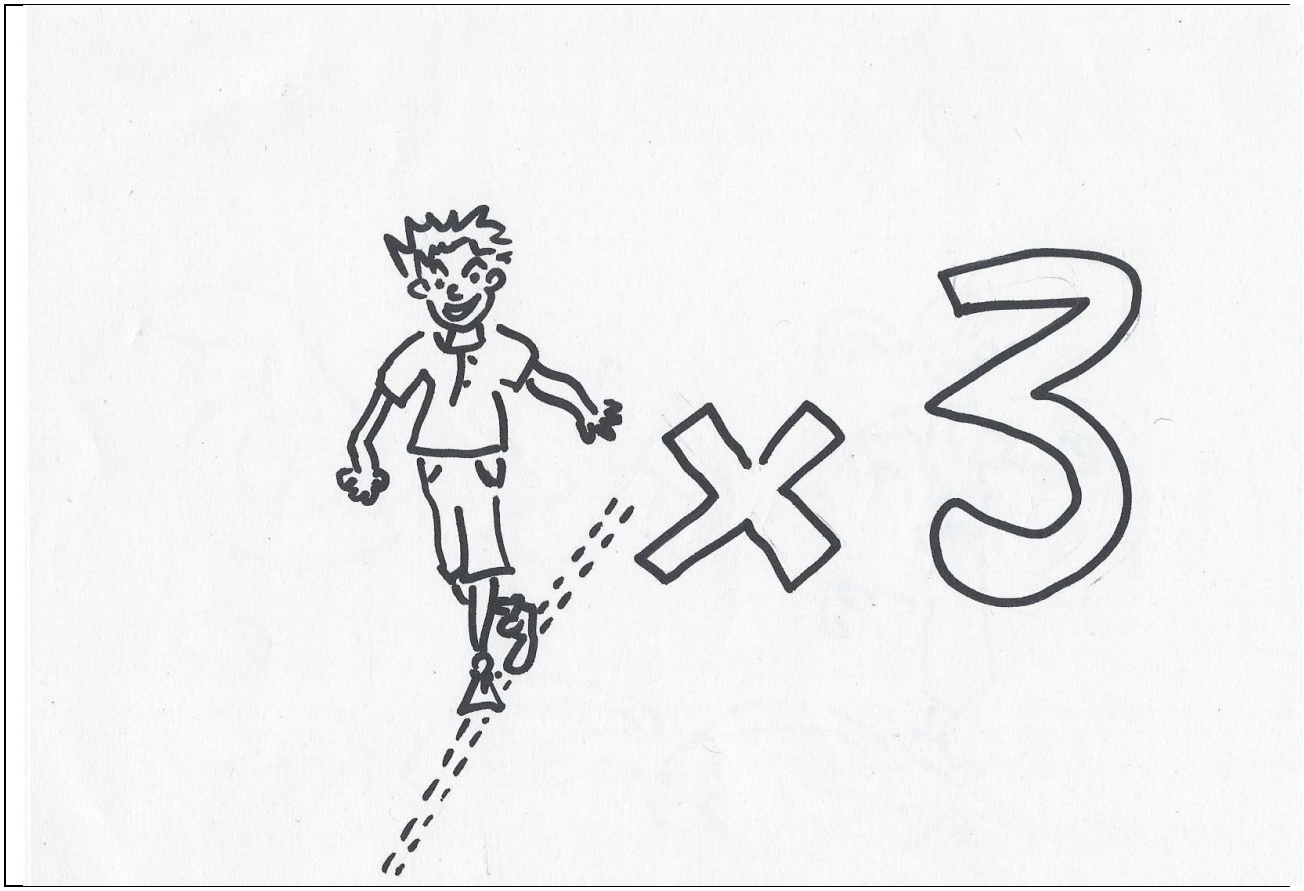

Gå på line **3** gange frem og tilbage til kasse 3 og hent **2** perler

Tæl hvor mange perler har I nu i alt (3 x 2= ?)

Post 4

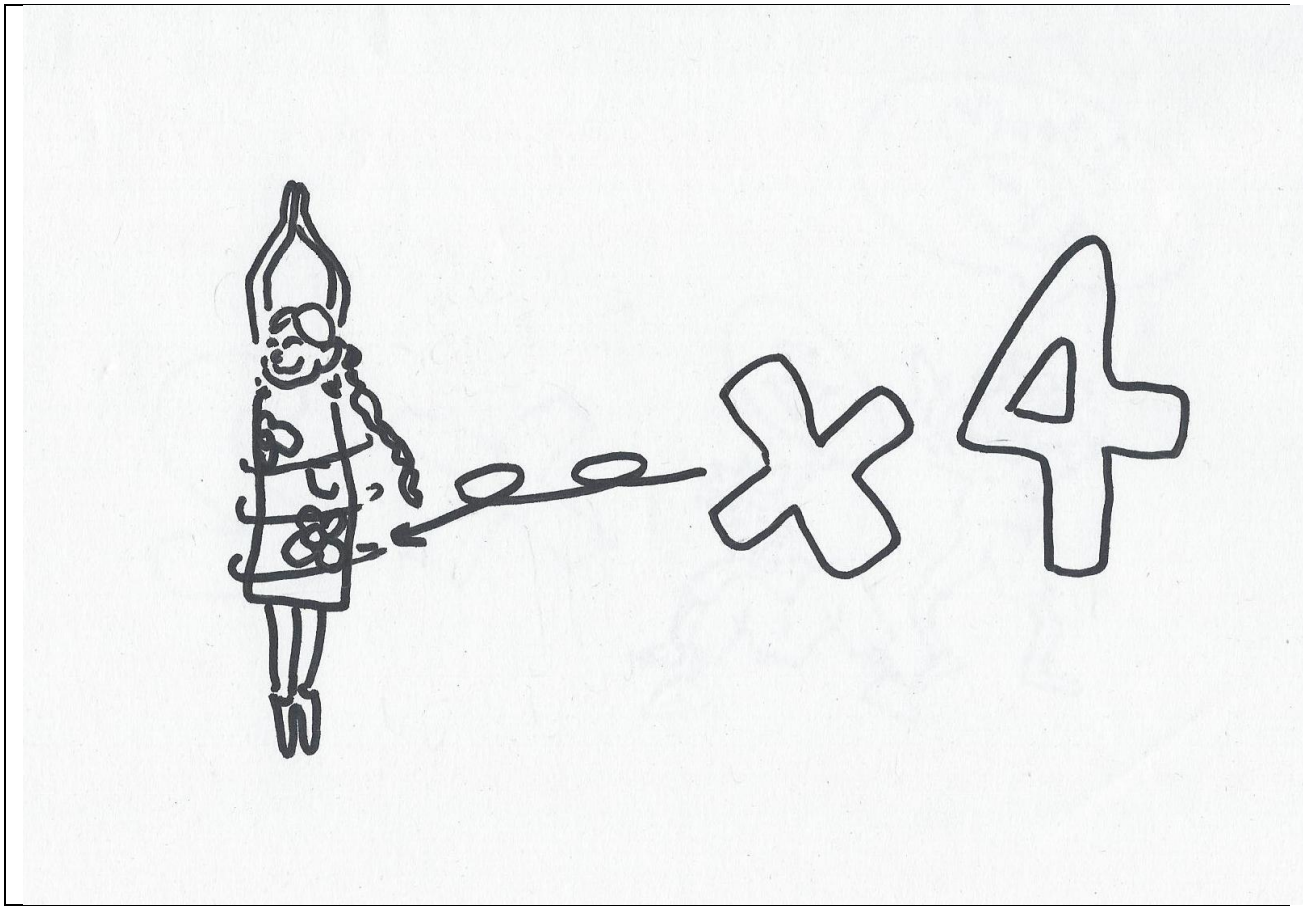

Gå og lav piruetter **4** gange frem og tilbage til kasse 4 og hent **2** perler

Tæl: hvor mange perler har I nu i alt (4 x 2= ?)

Post 5

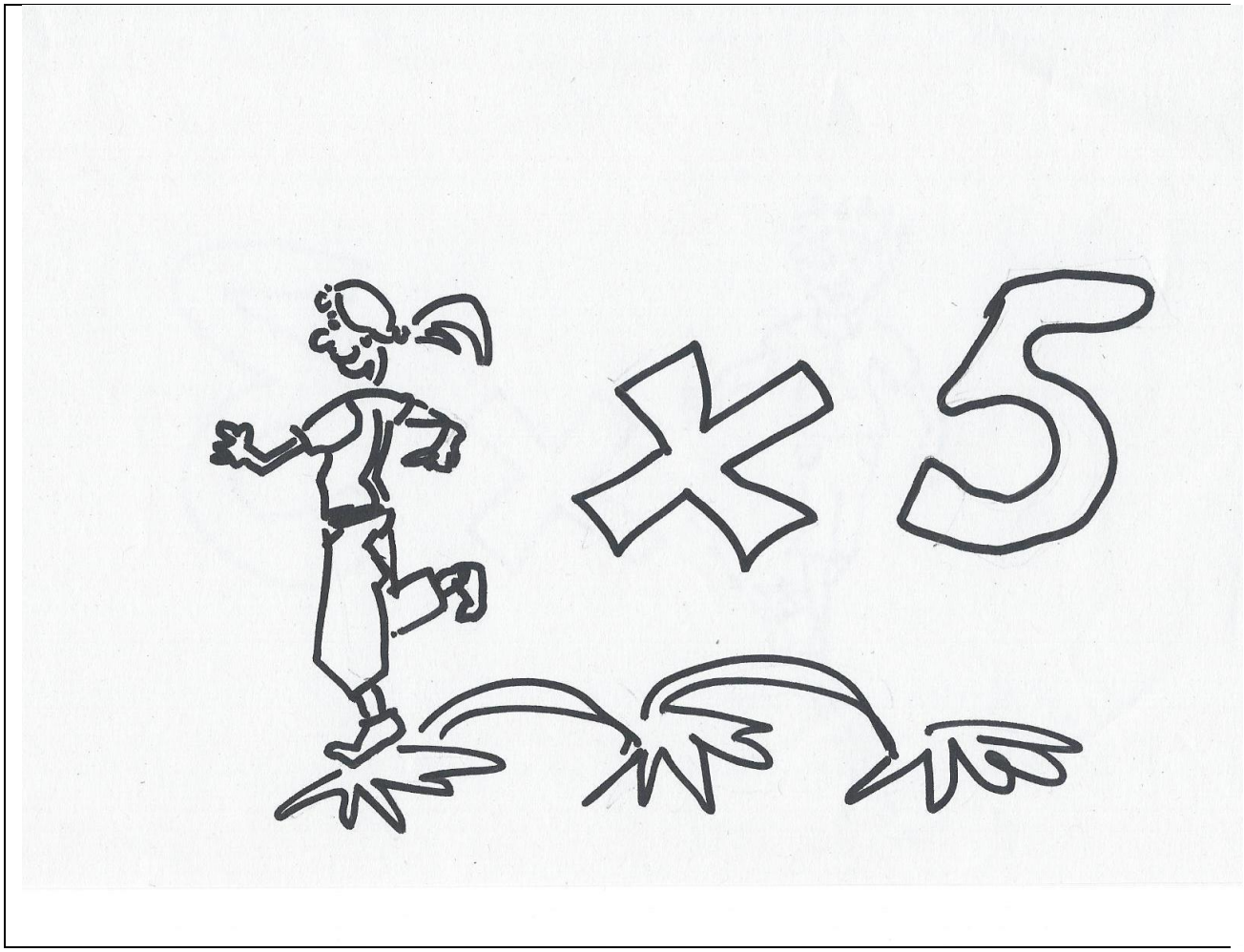

Hink **5** gange ud til kasse 5 og tilbage igen og hent **2** perler

Tæl: hvor mange perler har I nu i alt (5 x 2= ?)

Post 6

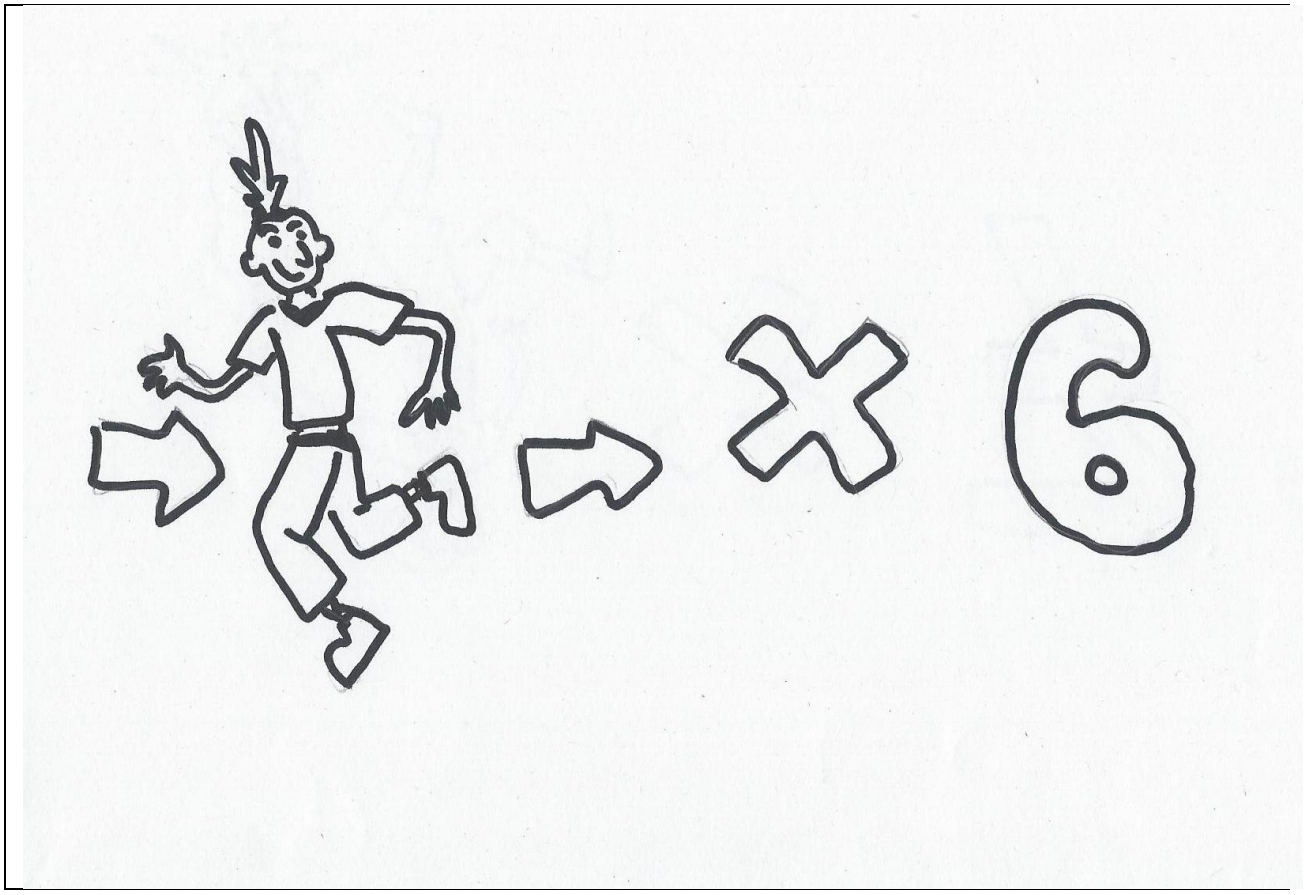

Løb baglæns **6** gange ud til kasse 6 og tilbage og hent **2** perler

Tæl: hvor mange perler har I nu i alt (6 x 2= ?)

Post 7

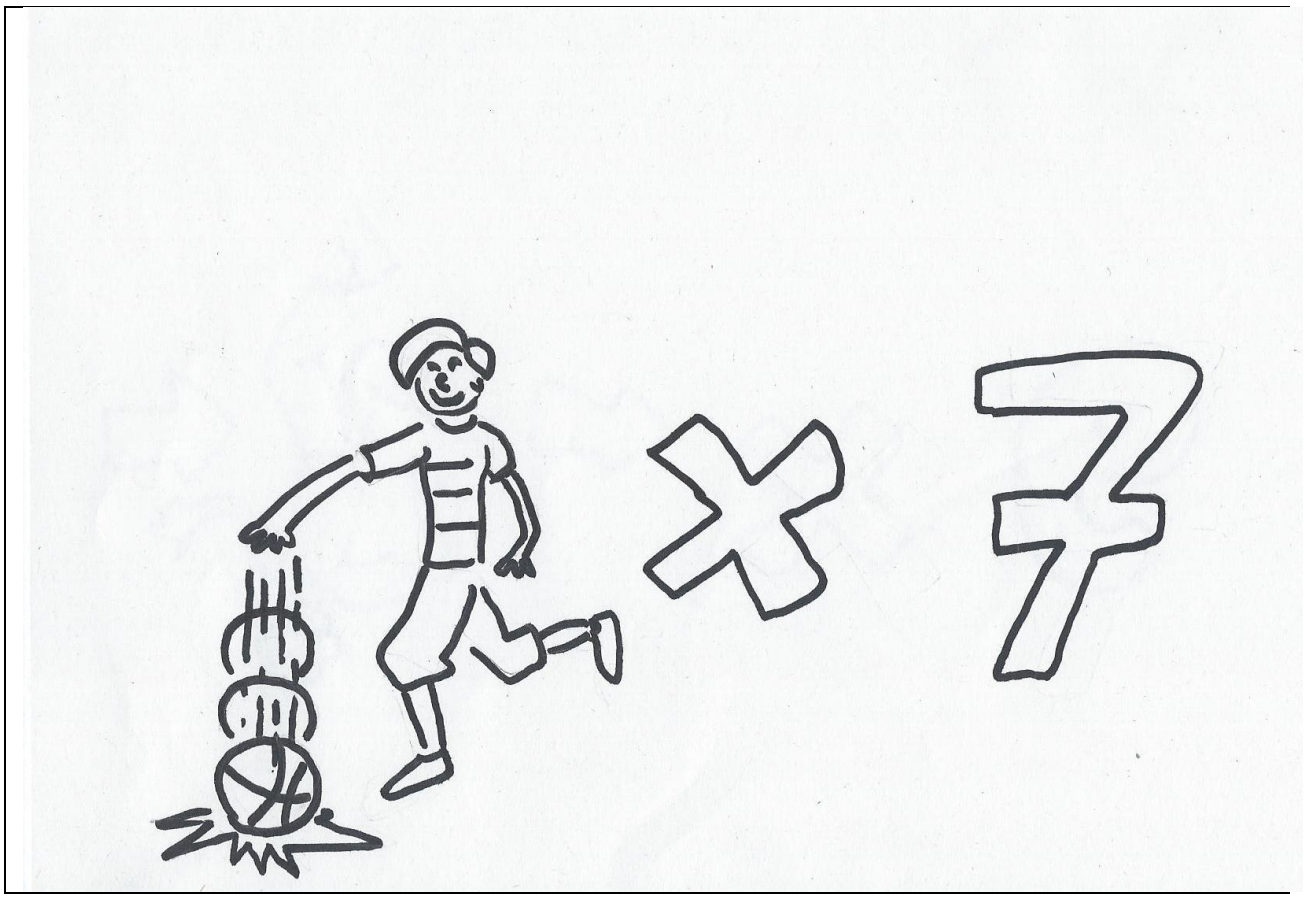

Løb samtidig med at du dribler **7** gange ud til kasse 7 og til bage og hent **2** perler

Tæl: hvor mange perler har I nu i alt (7 x 2= ?)

Post 8

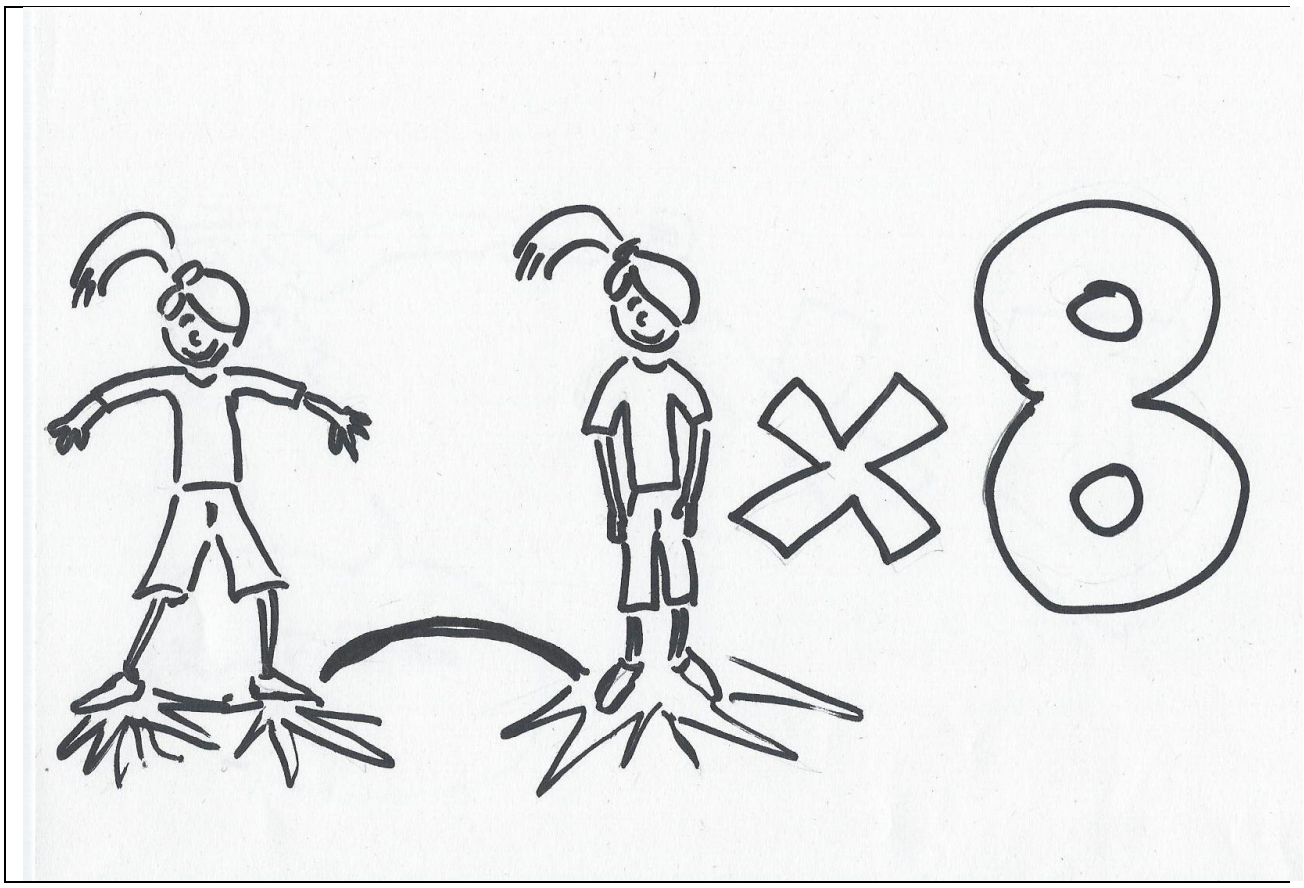

Hop ”sprællemand” **8** gange ud til kasse 8 og tilbage og hent **2** perler

Tæl: hvor mange perler har I nu i alt (8 x 2= ?)

Post 9

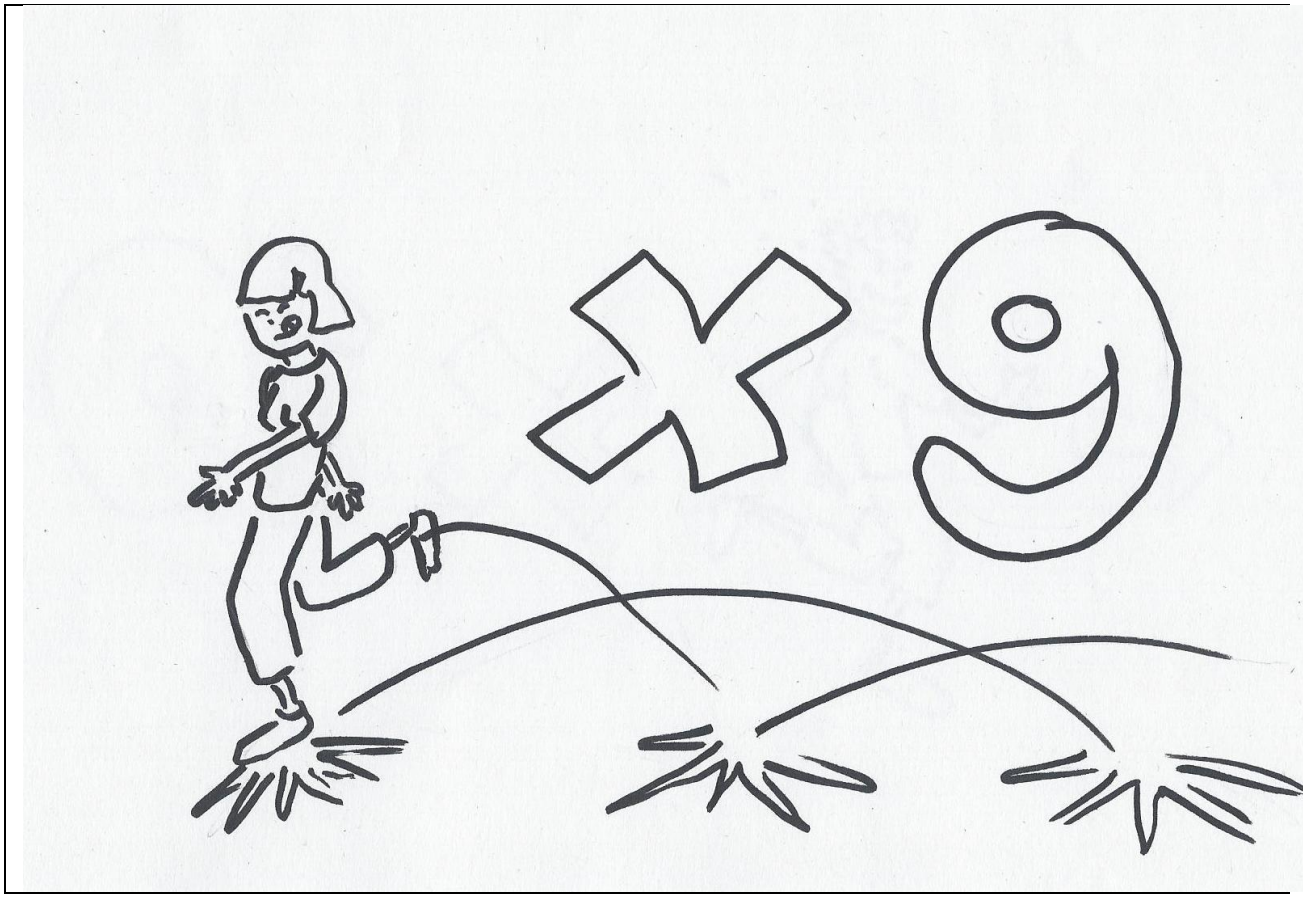

Løb gadedrengeløb **9** gange ud til kasse 9 og tilbage og hent **2** perler

Tæl hvor mange rørperler har I nu i alt (9 x 2= ?)

Post 10

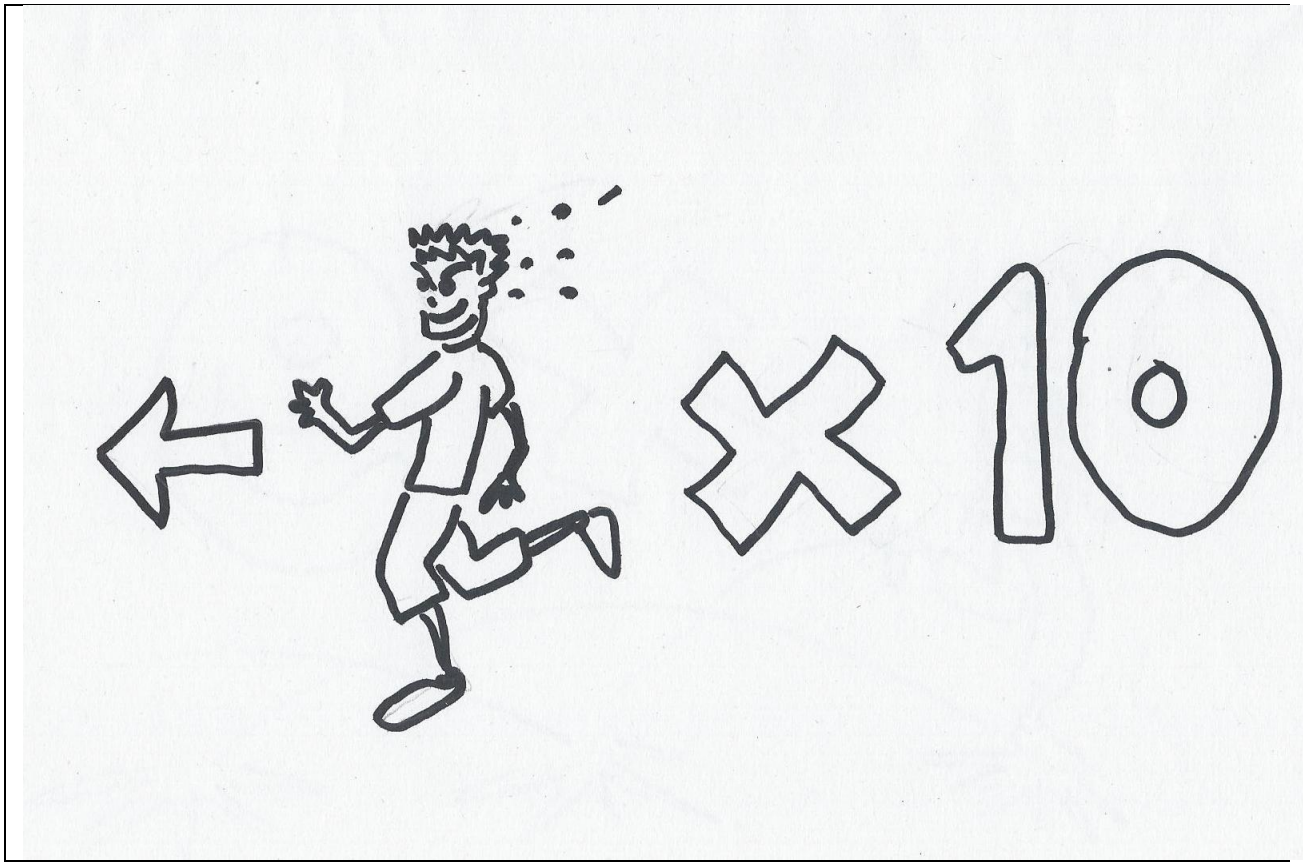

Løb **10** gange ud til kasse 10 og tilbage og hent **2** perler

Tæl: hvor mange perler har I nu i alt (10 x 2= ?)

Navne_____

Post	Antal perler	Regnestykke (skriv stykket)
1		1 x 2 =
2		
3		
4		
5		
6		
7		
8		
9		
10		